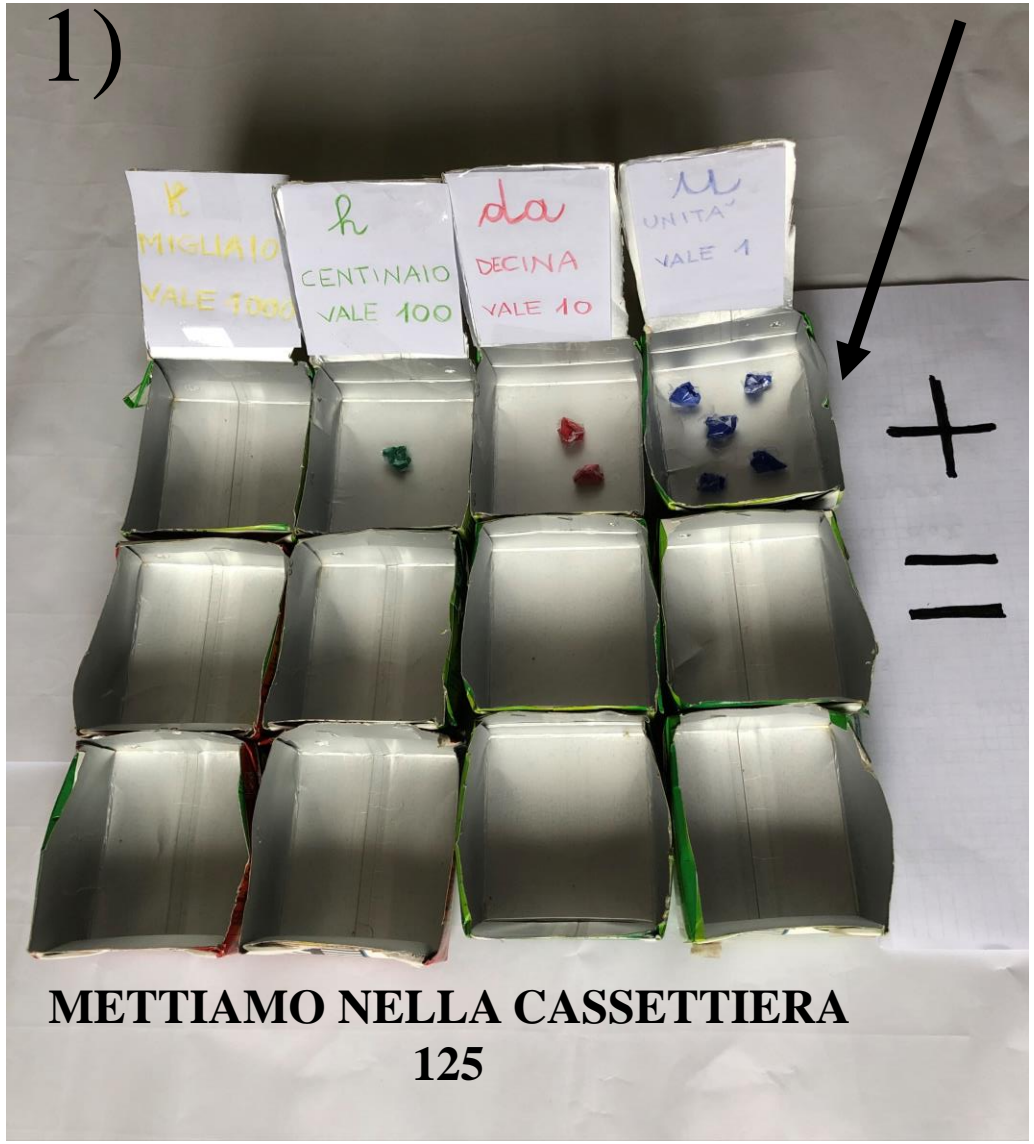

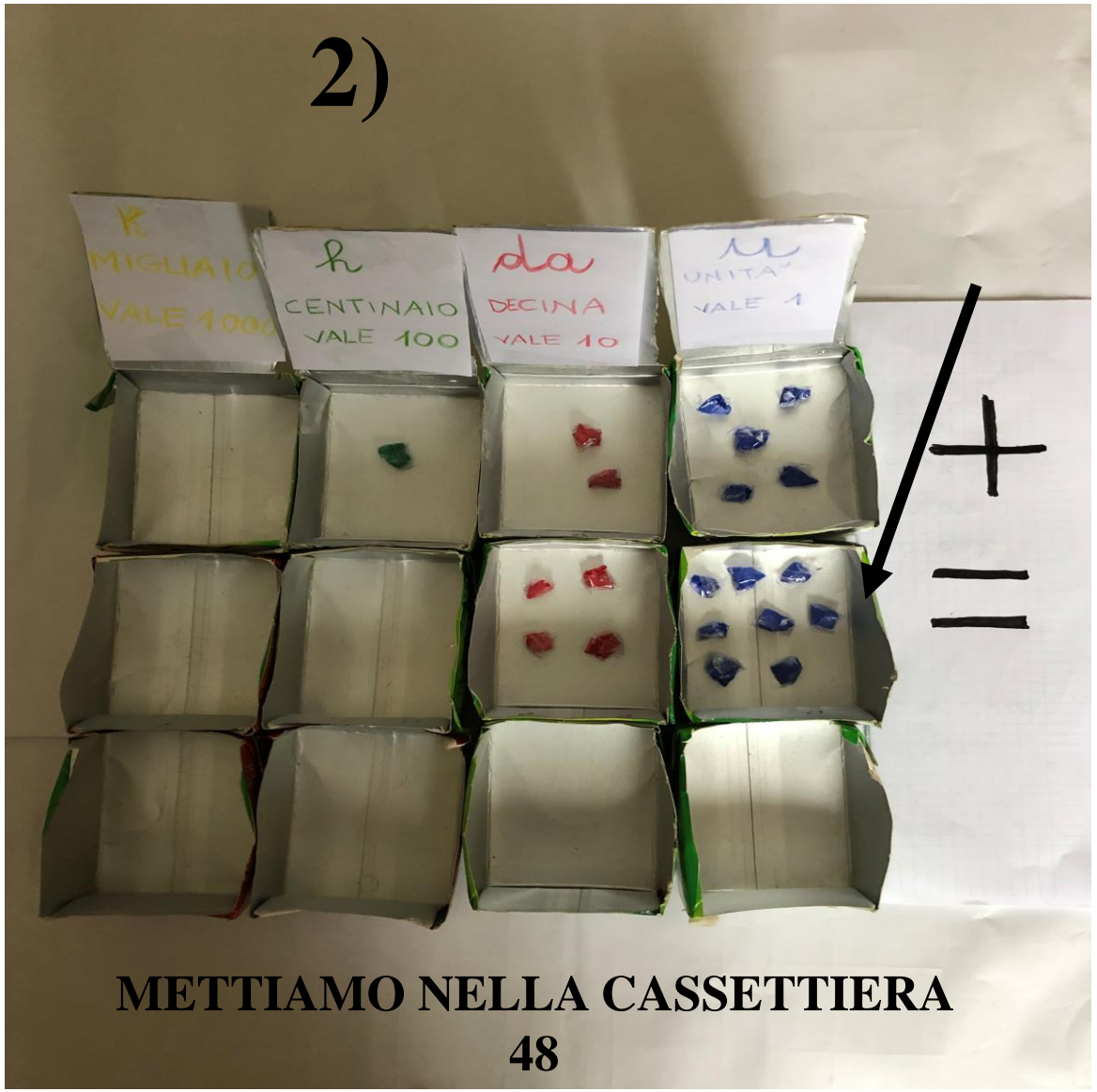

ESEGUIAMO NELLA CASSETTIERA 125 + 48 =

PRIMA DI FARE IL LAVORO SUL QUADERNO PROVATE A FARE L'ADDIZIONE CON LA CASSETTIERA CHE AVETE COSTRUITO LA SCORSA SETTIMANA

3)

ADESSO METTO INSIEME I SEMI

COMINCIO DALLE UNITÀ

VI RICORDATE COSA DICEVAMO A SCUOLA?

I SEMI VANNO A GIOCARE INSIEME NELLA ZONA GIOCO

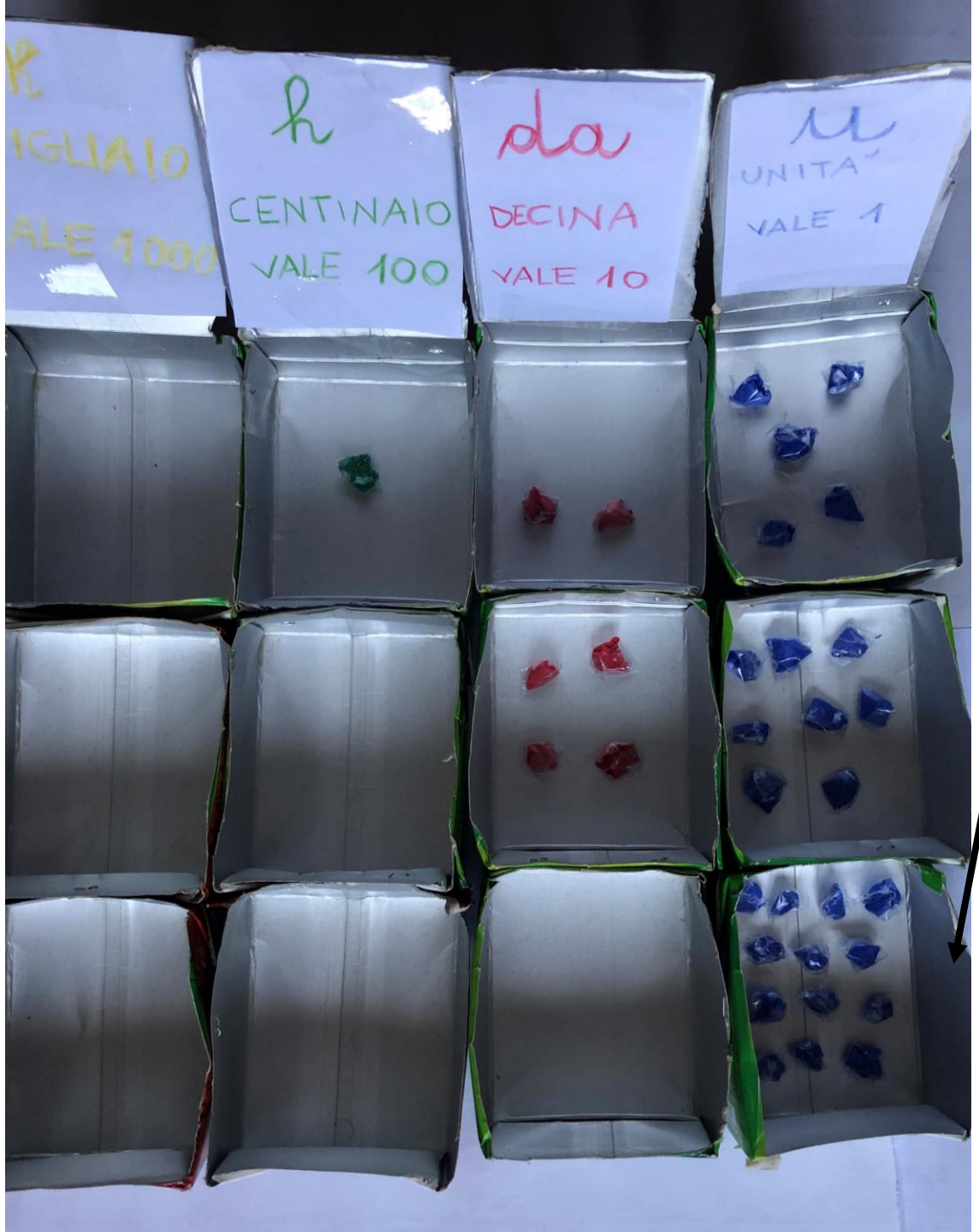

CHE COSA SUCCEDE DOPO CHE HO MESSO INSIEME LE UNITÀ? CHE COSA DEVO FARE?

PROVATE A PENSARCI

SONO SUL PIANETA 10
DEVO CAMBIARE 10 UNITÀ

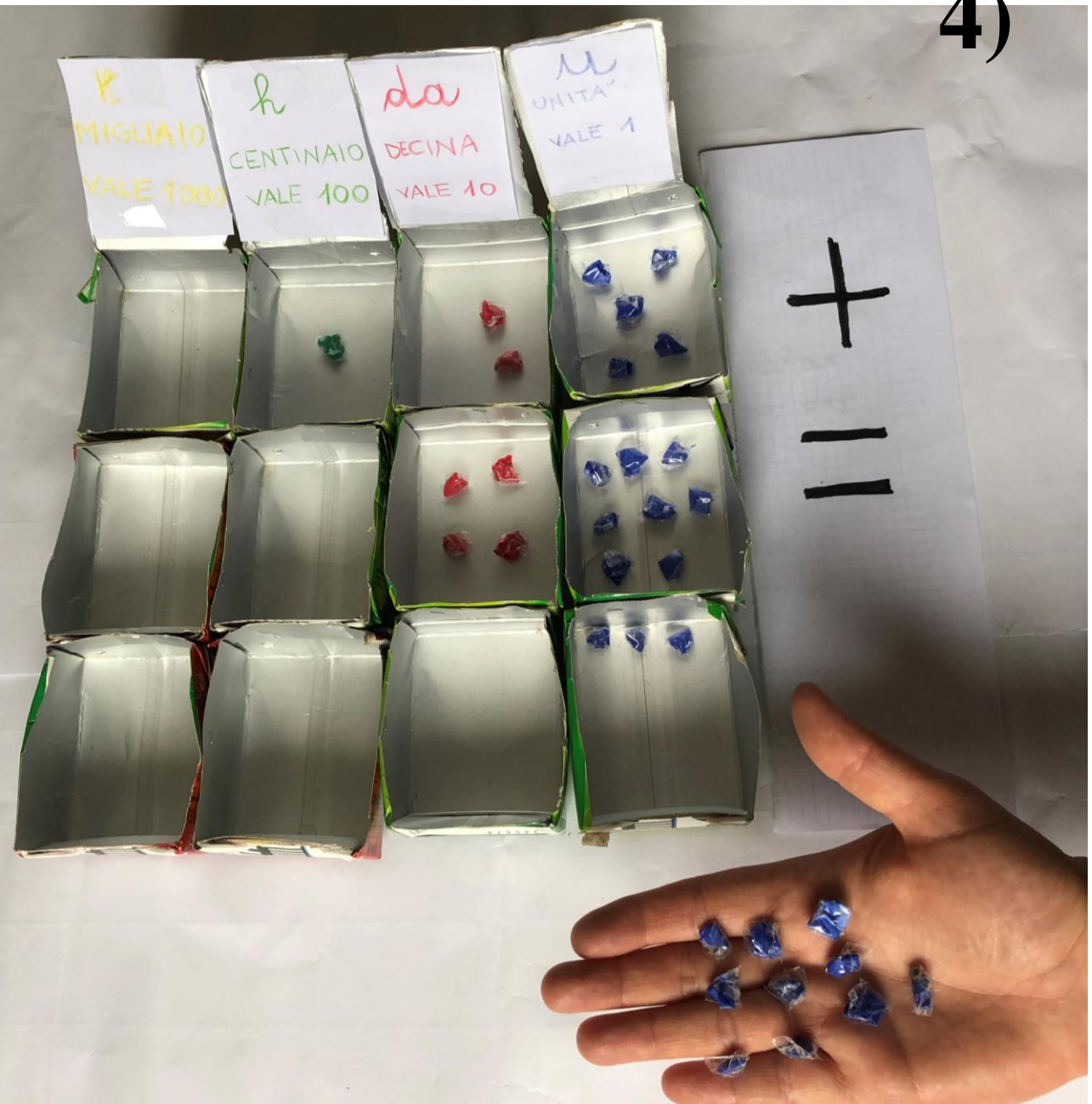

CAMBIO 10 UNITÀ CON UNA DECINA

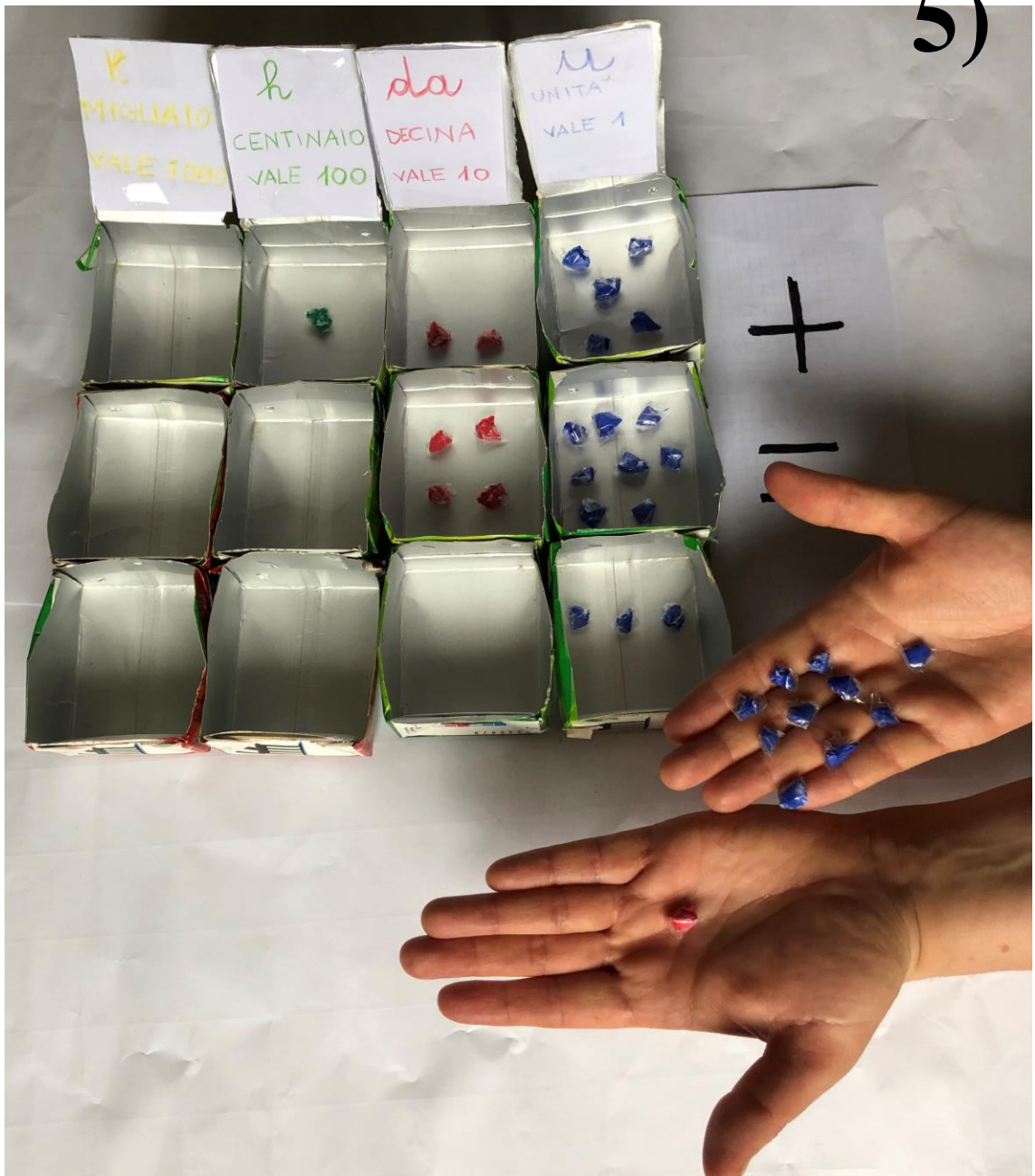

6)

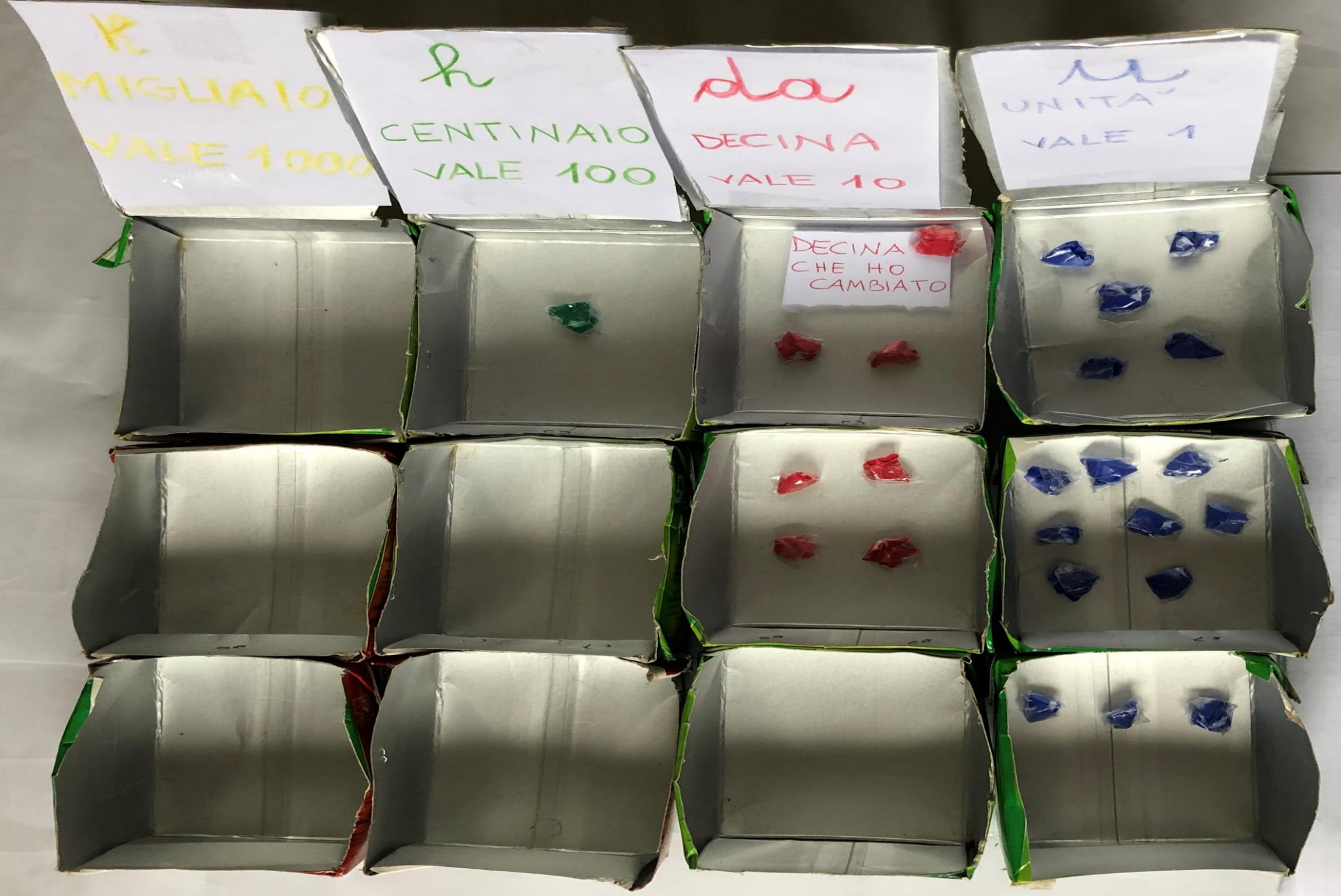
k
MIGLIAIO
VALE 1000
h
CENTINAIO
VALE 100
da
DECINA
VALE 10
u
UNITA'
VALE 1
DECINA
CHE HO
CAMBIATO

+

=

METTO INSIEME LE DECINE

4 + 2 = 6

MA HO DIMENTICATO LA DECINA CHE HO CAMBIATO

7)

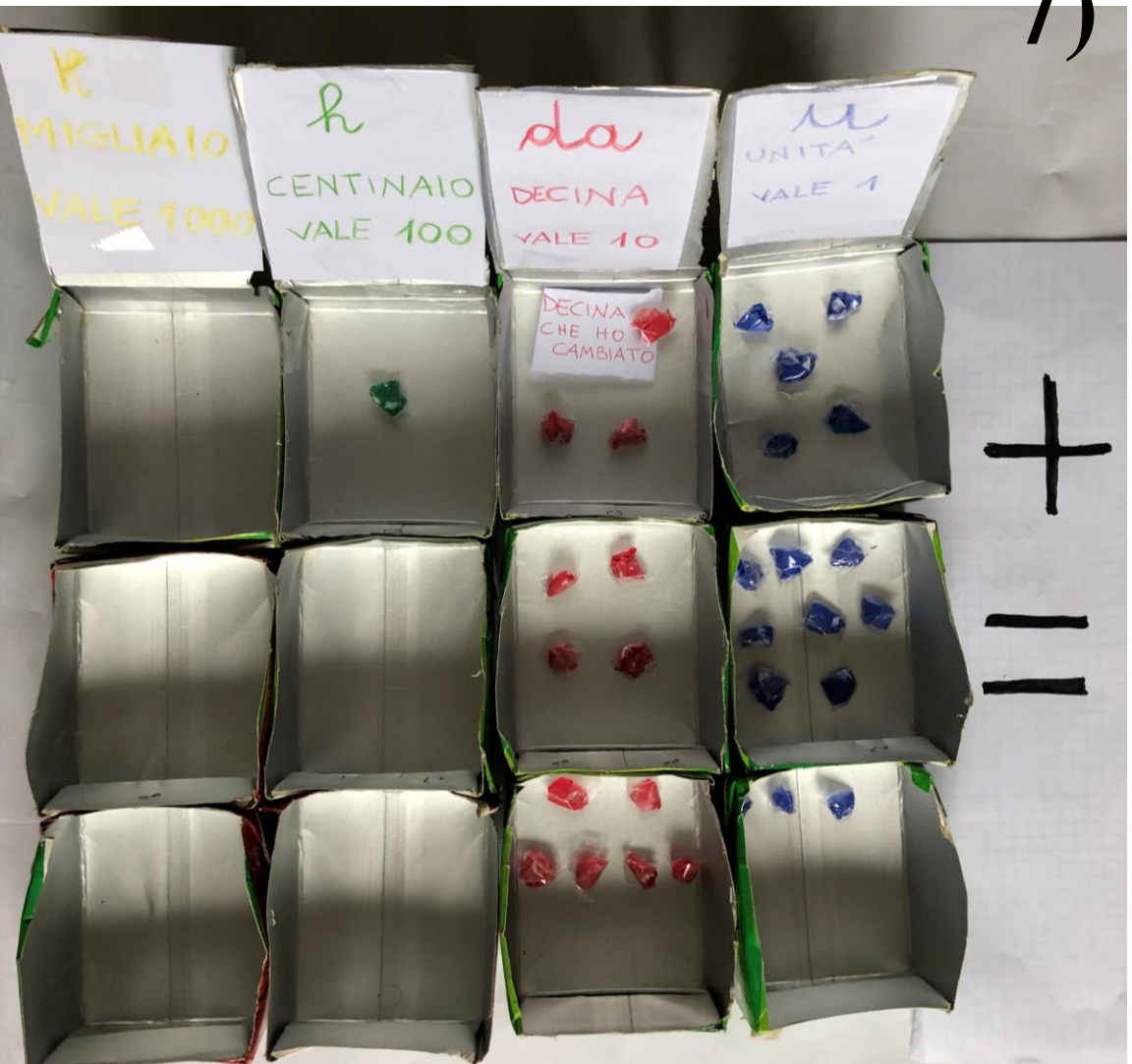

LE DECINE SONO

4 + 2 = 6 + 1 = 7

8)

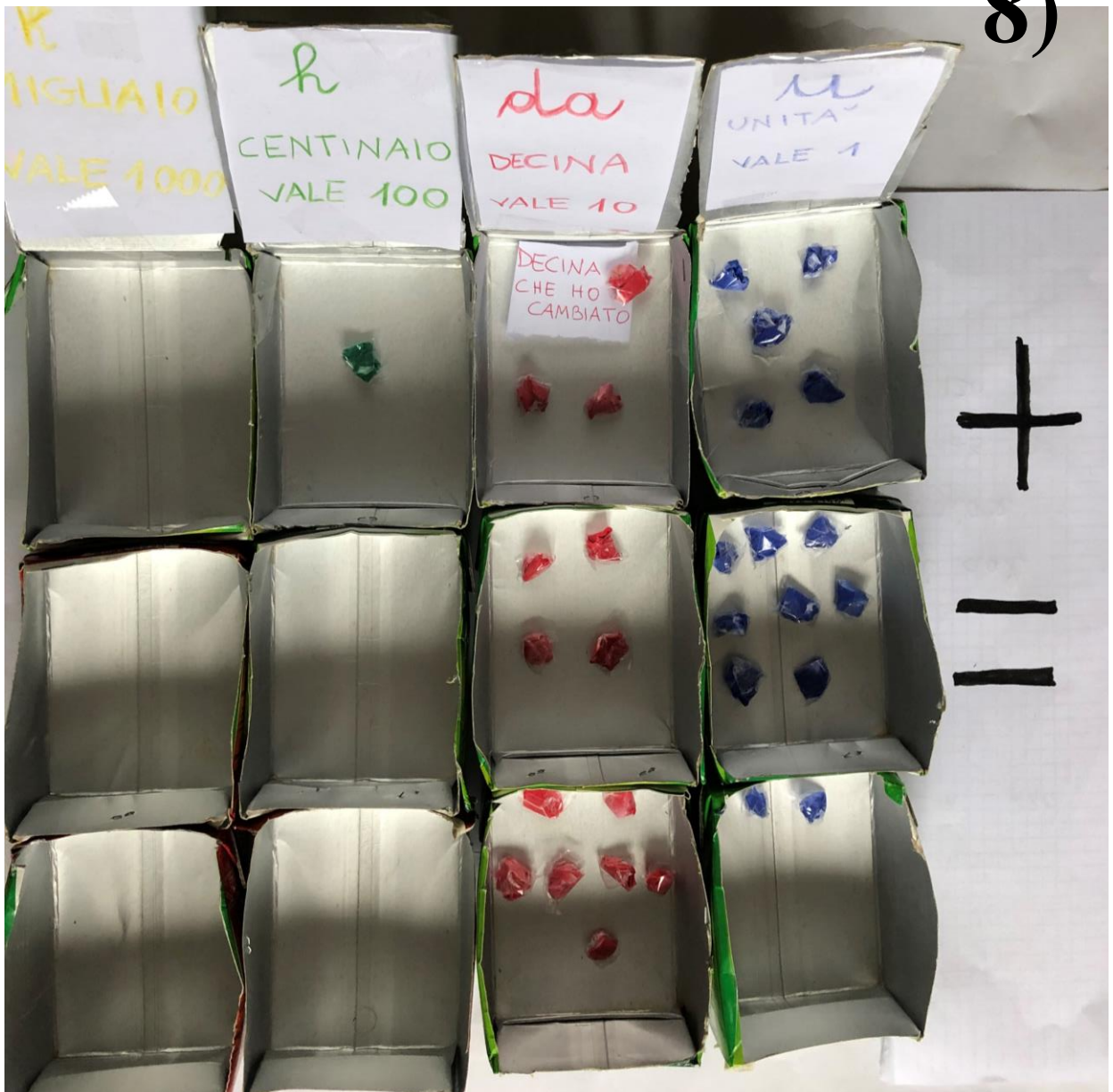

9)

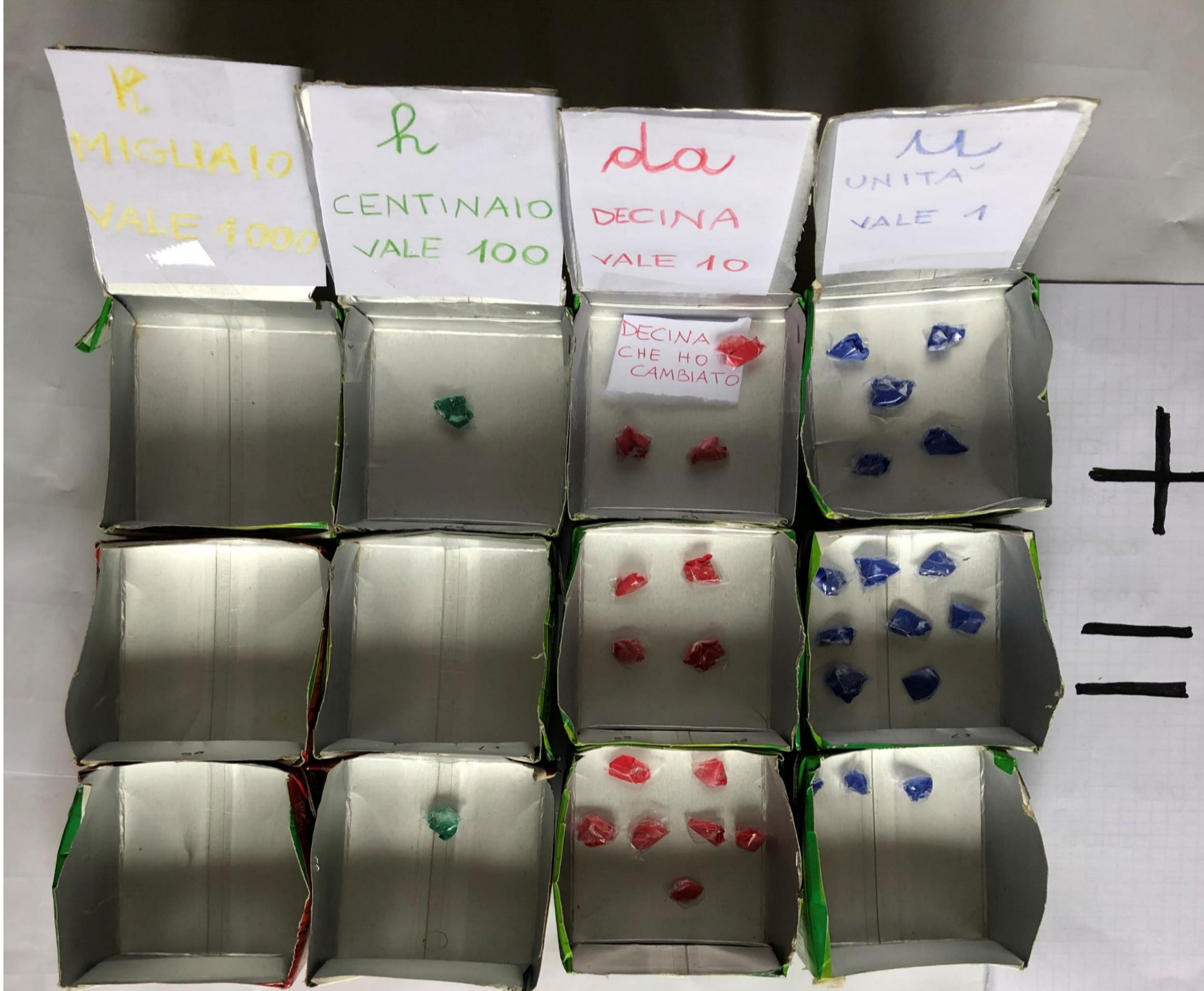

METTO INSIEME LE CENTINAIA

1 + 0 = 1

IL RISULTATO è 173